

四邊形

對邊,對角與對角線

A

是一組對邊


A

D

正方形有
兩組對邊


B

C



W Z 和 X Y 是一組對邊

梯形有
兩組對邊



X

Y

W

Z

1. 填上答案及畫上對邊

EF 和 GH 是一組對邊

EH 和 FG 是一組對邊

菱形有
兩組對邊





H

E

F

G


其他的四邊形有對邊嗎？



$\angle A$ 和 $\angle C$ 是一組對角
 $\angle B$ 和 $\angle D$ 是另一組對角



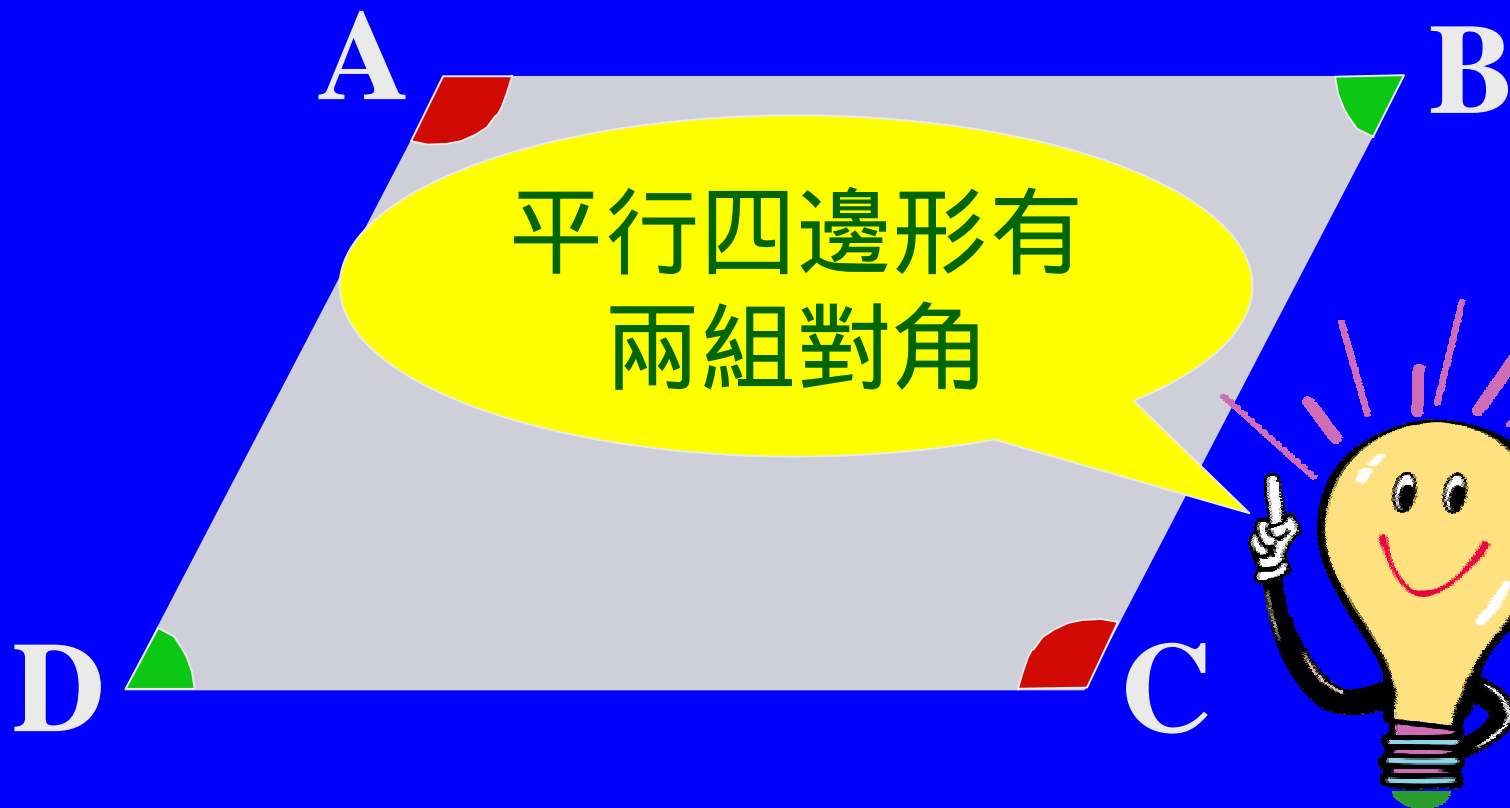
長方形有
兩組對角



2. 填上答案及畫上對角





∠A 和 ∠C 是一組對角

∠B 和 ∠D 是另一組對角



其他的四邊形有對角嗎？

利用畫筆畫出對角




W Y 是一條對角線
XZ 是另一條對角線

鷓形有
兩條對角線

Z

X

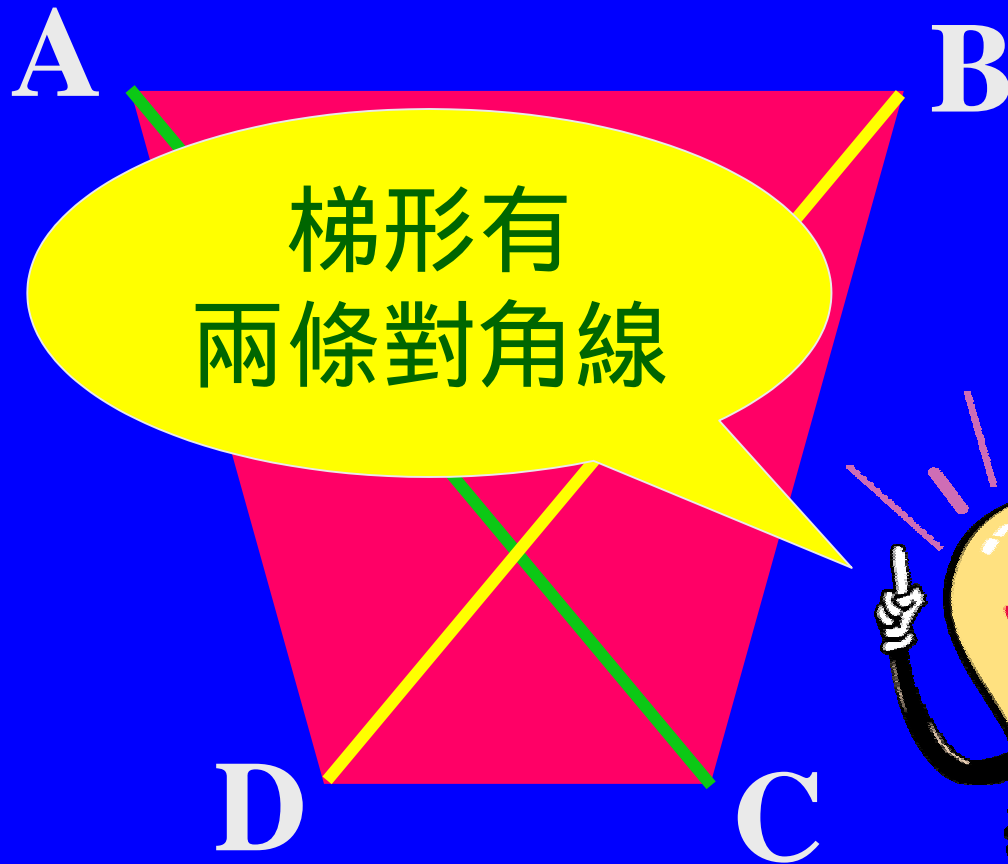
Y



3. 填上答案及畫上對角線




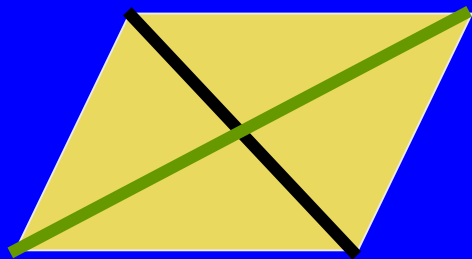
BD 是一條對角線

AC 是另一條對角線

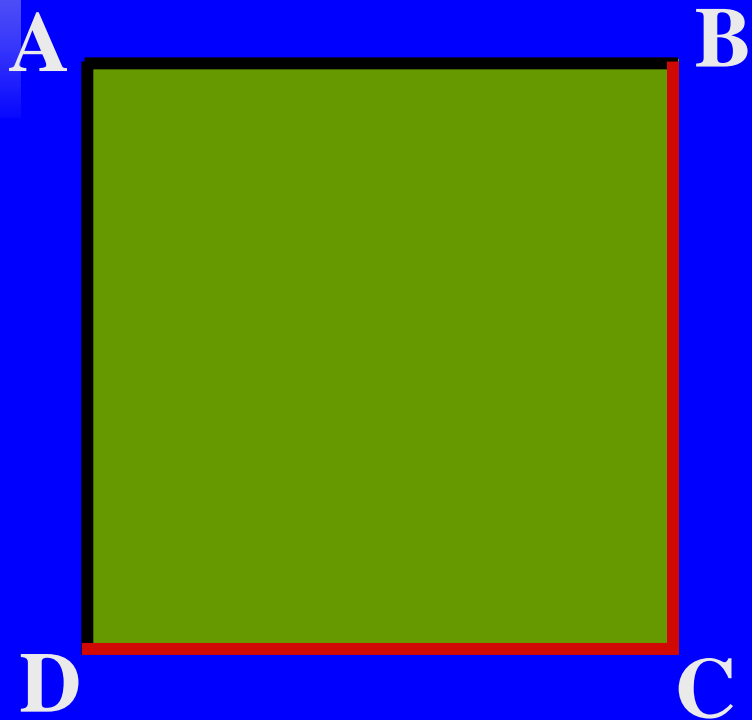


其他的四邊形有對角線嗎？

利用畫筆畫出對角線

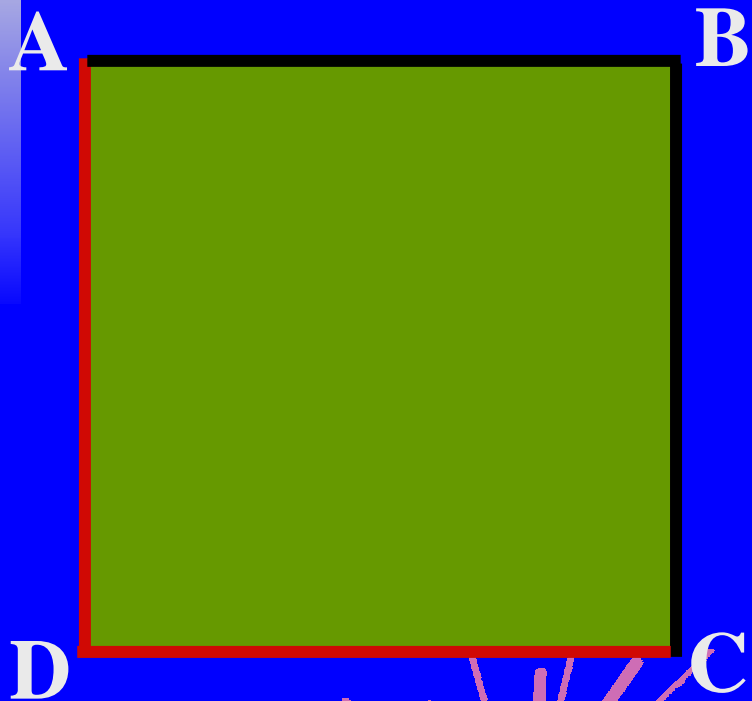


你還想多認識一點嗎？



AD 和 AB
是一組鄰邊

CD 和 BC
是另一組鄰邊



**AB 和 BC
是一組鄰邊**

**AD 和 CD
是另一組鄰邊**

