

























工作紙 1 – 四邊形

請在下面的方格內填寫四邊形的名稱。

			
1.	2.	3.	4.
			
5.	6.	7.	8.
			
9.	10.	11.	12.

工作紙 1 – 四邊形（答案）

請在下面的方格內填寫四邊形的名稱。

			
1. 正方形	2. 長方形	3. 平行四邊形	4. 梯形
			
5. 菱形	6. 正方形	7. 鸚形	8. 梯形
			
9. 平行四邊形	10. 長方形	11. 梯形	12. 鸚形